Care este cubul pe care-l vei obține dacă pliezi desenul de mai jos?
Observă cu atenție ilustrațiile.

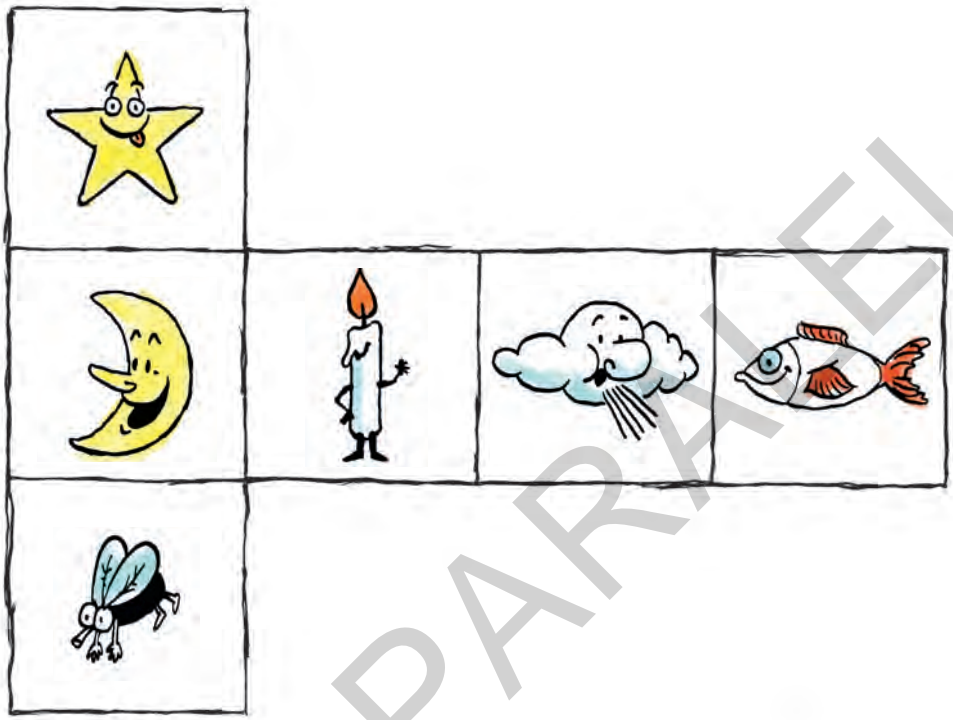

A

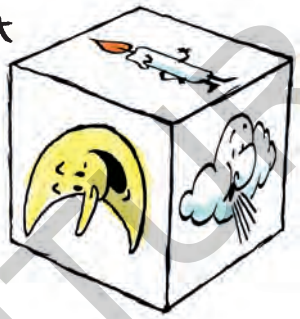

B

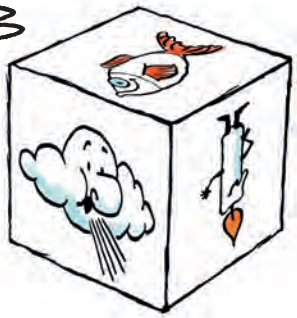

C

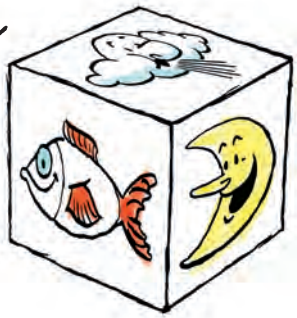

D

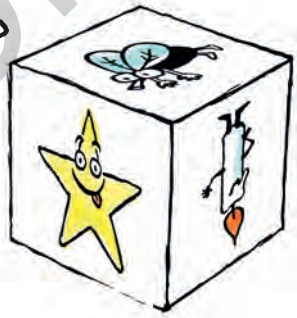

E

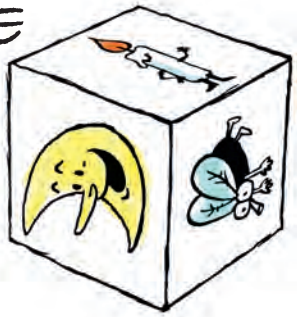

F

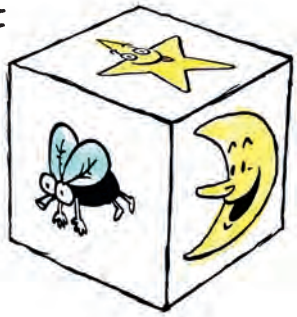

EDITURA PARALELA 45

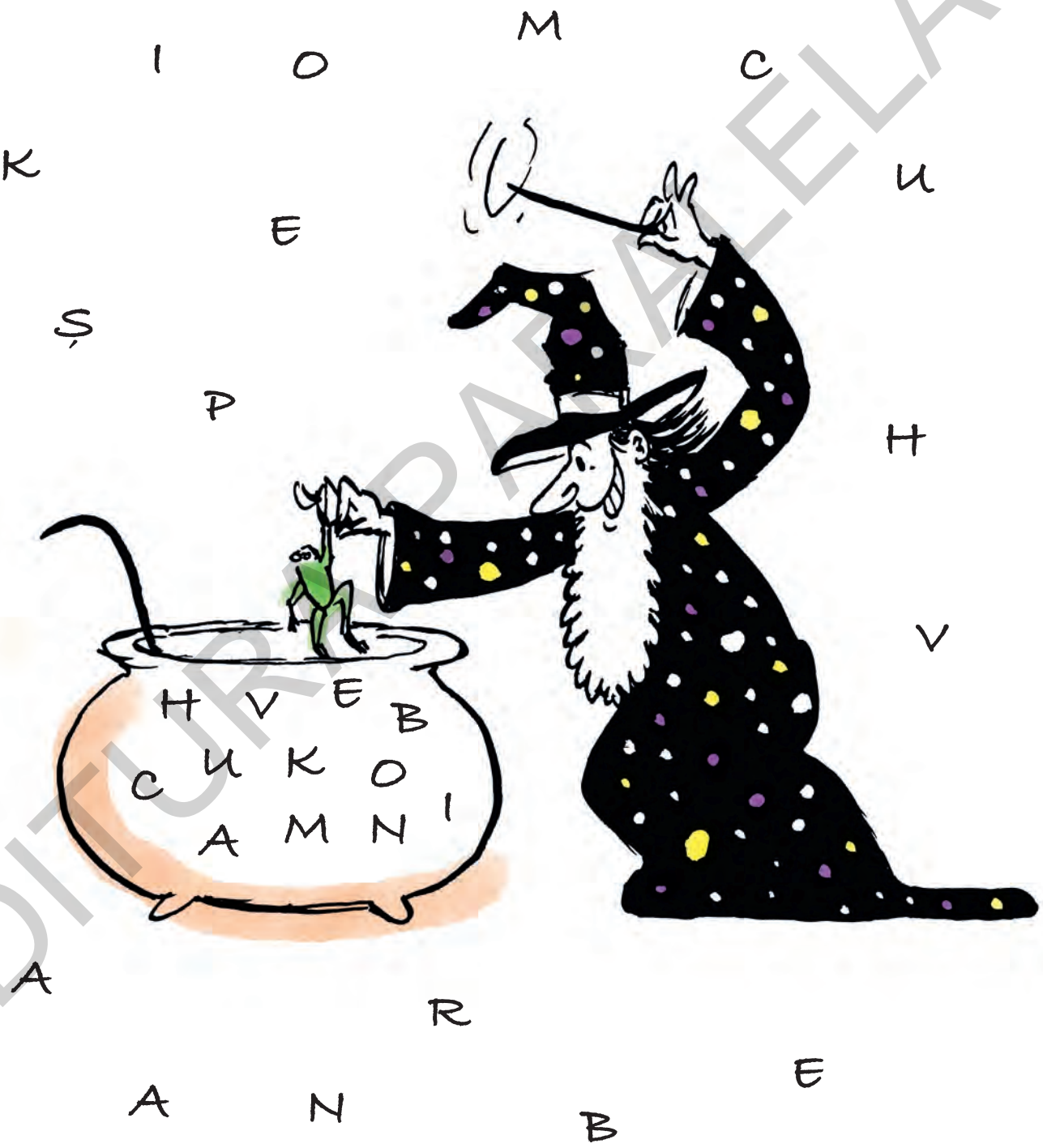

Acest magician prepară o poțiune magică. Descoperă care este ingredientul care-i lipsește! Taie cu o linie literele din jurul magicianului, care se regăsesc pe ceaun. Din literele rămase formează numele unui animal.

EDITURA PARALELA 45

O singură combinație de cifre deschide lacătul. Care este aceasta?

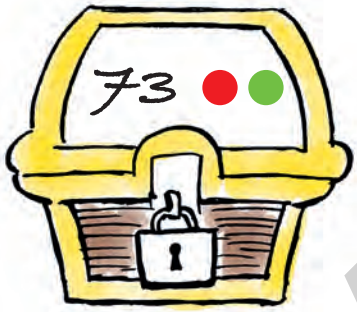

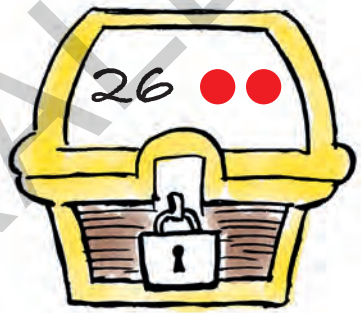

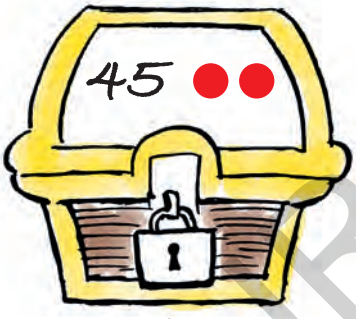

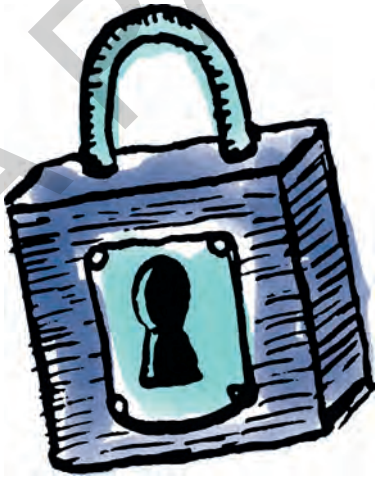

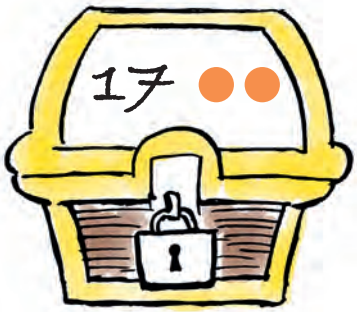

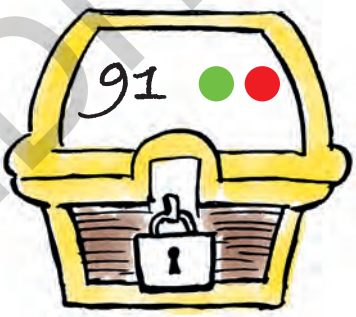

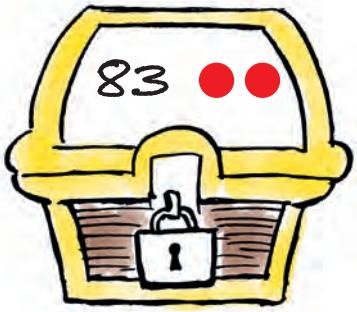

Observă cu atenție cifrele și punctele colorate aflate pe cufere.
Un punct verde înseamnă că una dintre cifre este corectă și se află la locul potrivit.
Un punct portocaliu înseamnă că una dintre cifre este corectă, dar nu se află la locul potrivit. Un punct roșu înseamnă că una dintre cifre nu este inclusă în combinația care deschide lacătul.
Atenție: ordinea punctelor colorate nu indică care sunt cifrele corecte.

EDITURA PARALELA 45

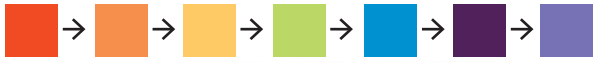

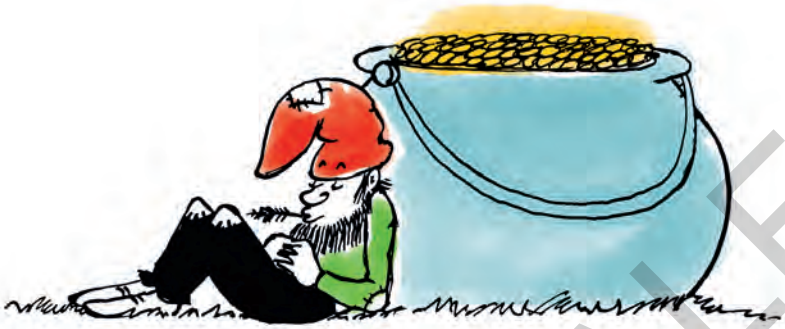

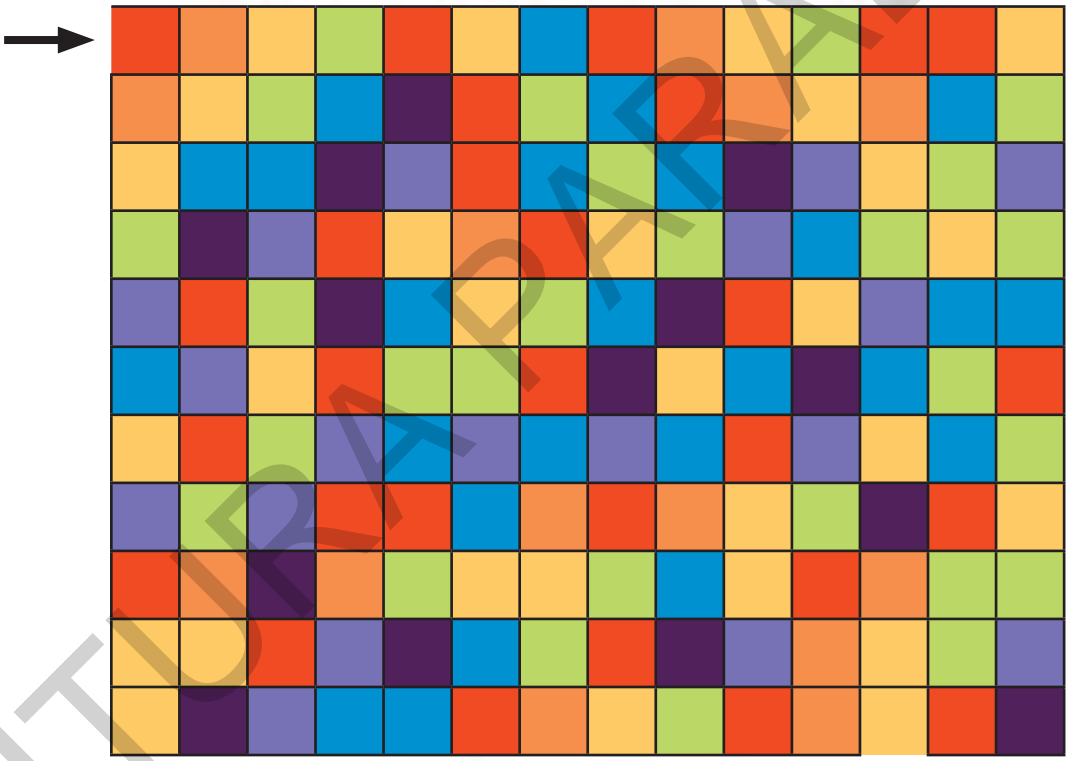

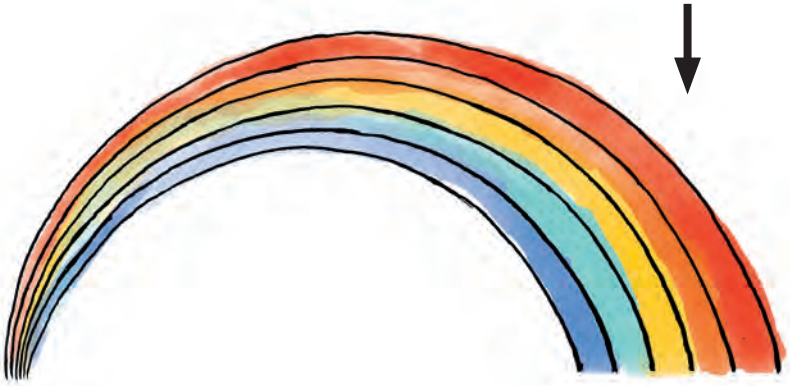

Traversează acest labirint urmând ordinea casetelor colorate de mai jos.

EDITURA PARALELA 45

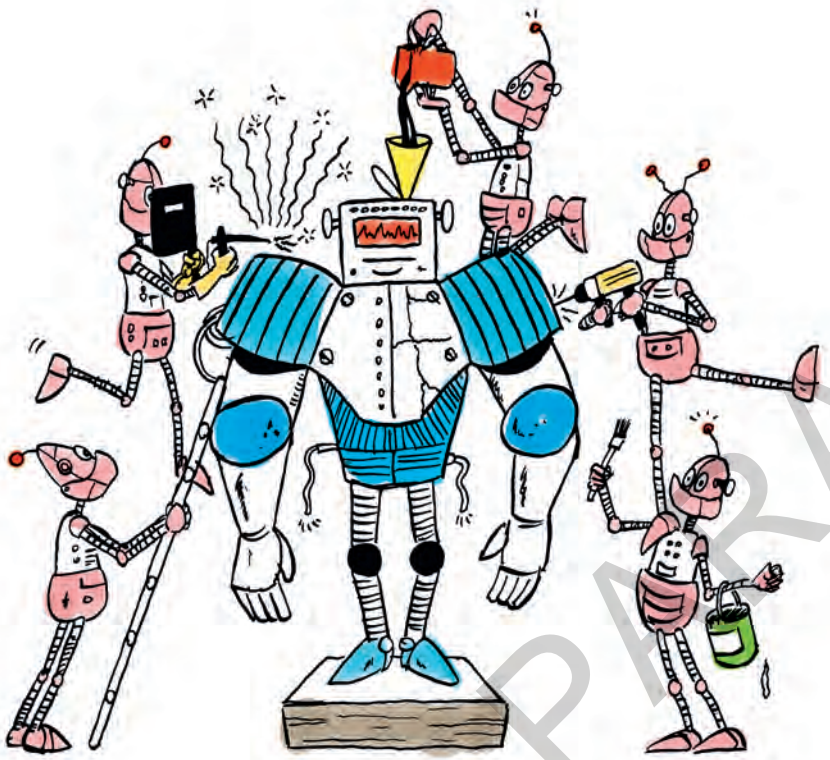

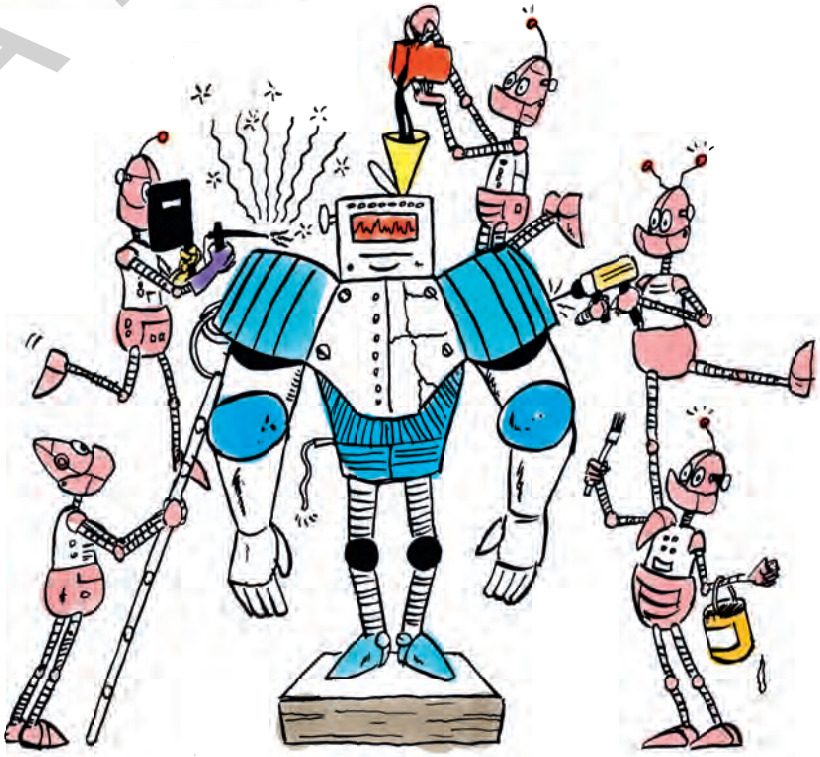

Găsește 10 diferențe între cele două desene.

EDITURA PARALELA 45

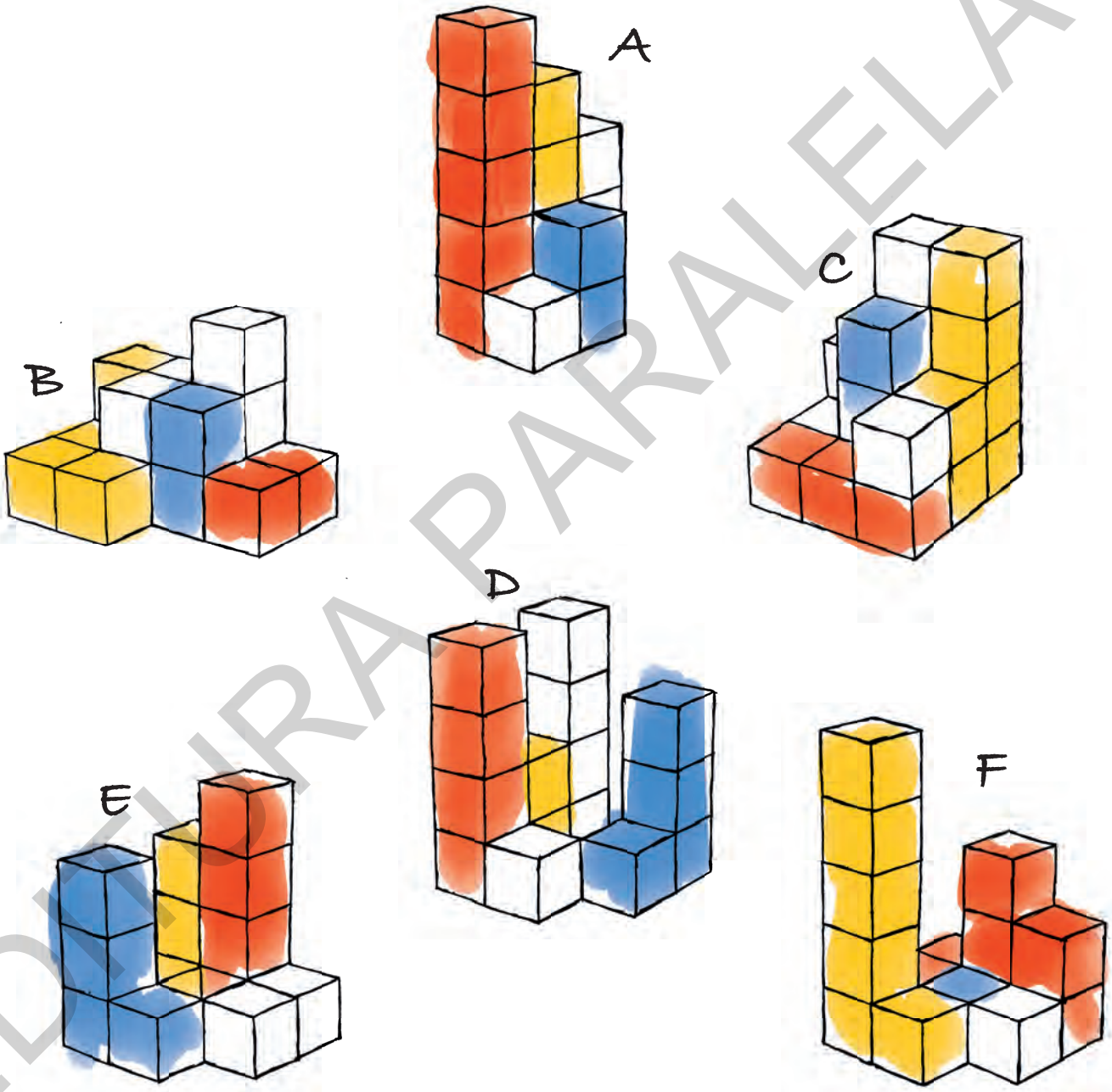

Care dintre aceste forme are cel mai mare număr de cuburi?

EDITURA PARALELA 45

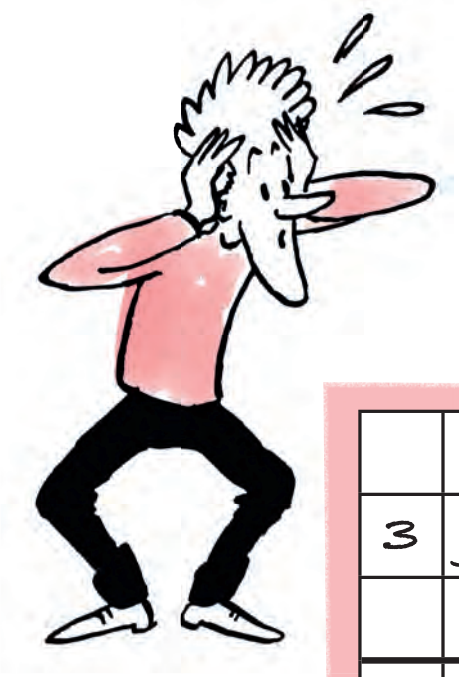

Completează acest sudoku!

	6		1					5
3	9	5		4	2	7	1	
		4		6	5	3	8	
7		8	9				4	
9		1	3	5	6	2		
6	3	2	4			9		1
	8		2	3		5	9	
	2	9		8	7		3	4
4	7			1	9	8	6	

EDITURA PARALELA 45